Prénom :……
Date :……..

L'ANGLE DROIT

1-

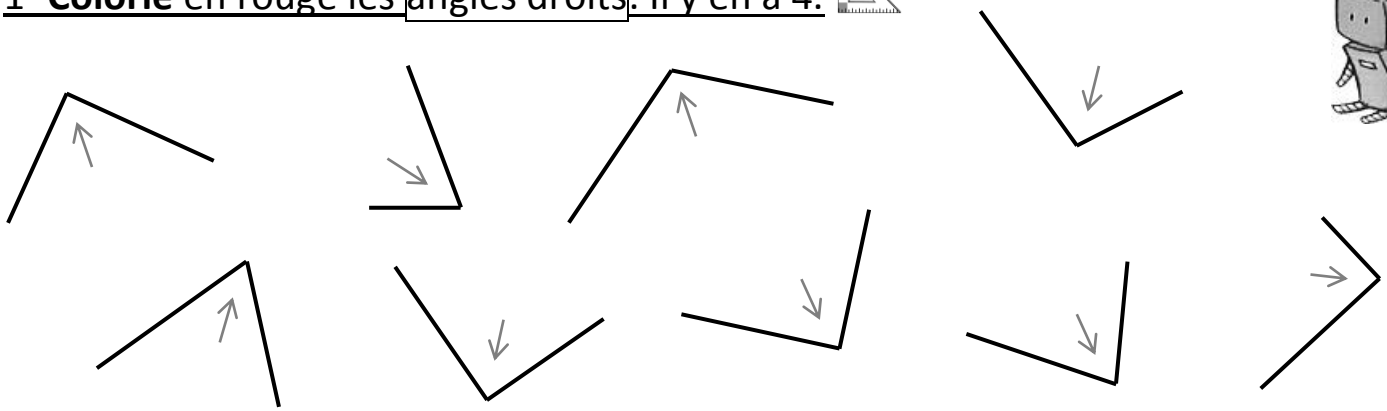

Colorie en rouge les angles droits. Il y en a 4.

2- **Trouve** dans la classe des objets qui possèdent des angles droits.

……

……

……

……

3- **Trace** un angle droit avec l'équerre. **Colorie**-le.

4-

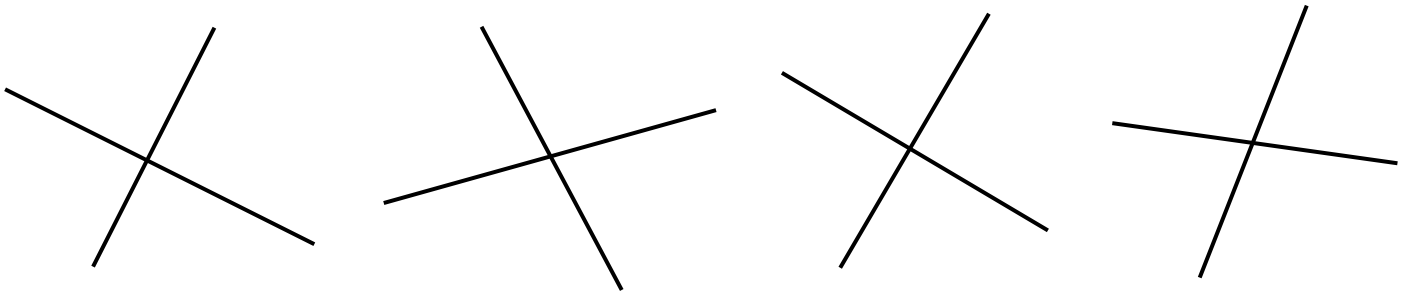

Colorie en rouge les angles droits.

5- **Continue** la frise en traçant des angles droits avec l'équerre. **Colorie**-les.

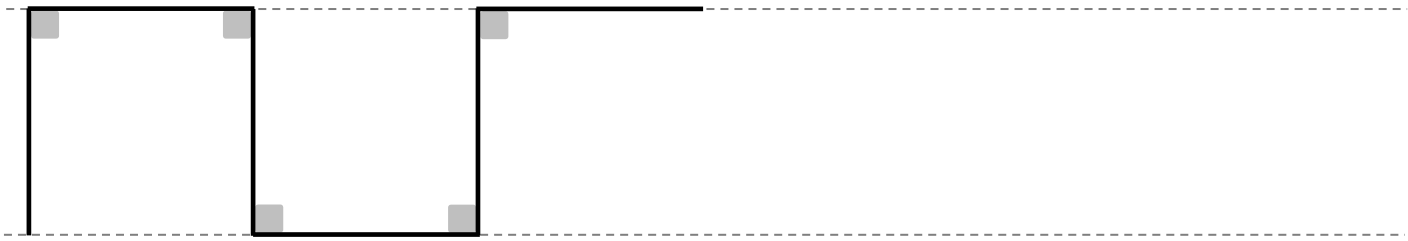

RÉVISIONS **Complète** la suite.

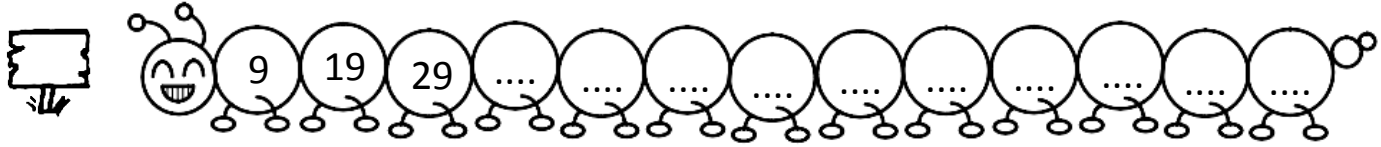