Prénom :……
Date :……..

LE TRIANGLE RECTANGLE

1-

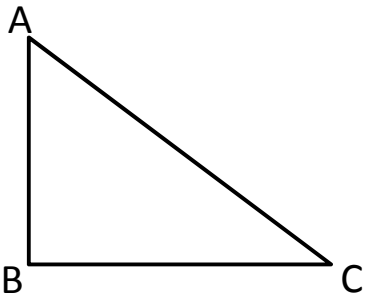

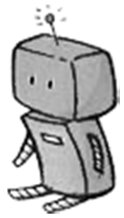

Mesure les côtés du triangle rectangle. **Colorie** en rouge son angle droit.

AB = ...
BC = ...
CA = ...

2-

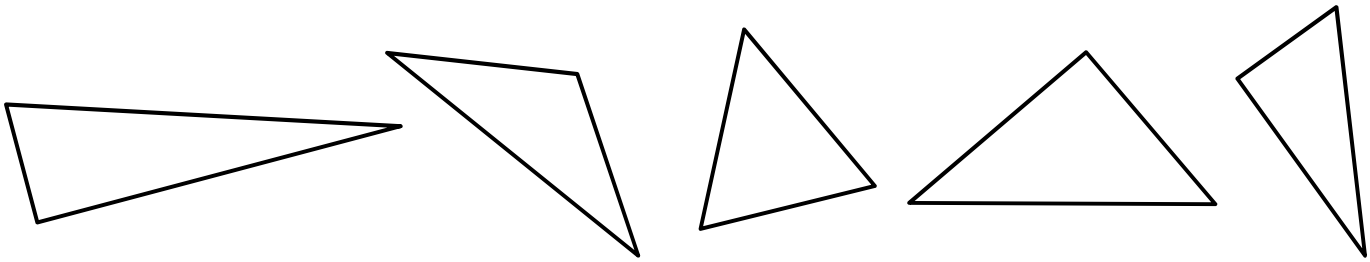

Colorie en rouge les angles droits. **Entoure** les triangles rectangles.

3-

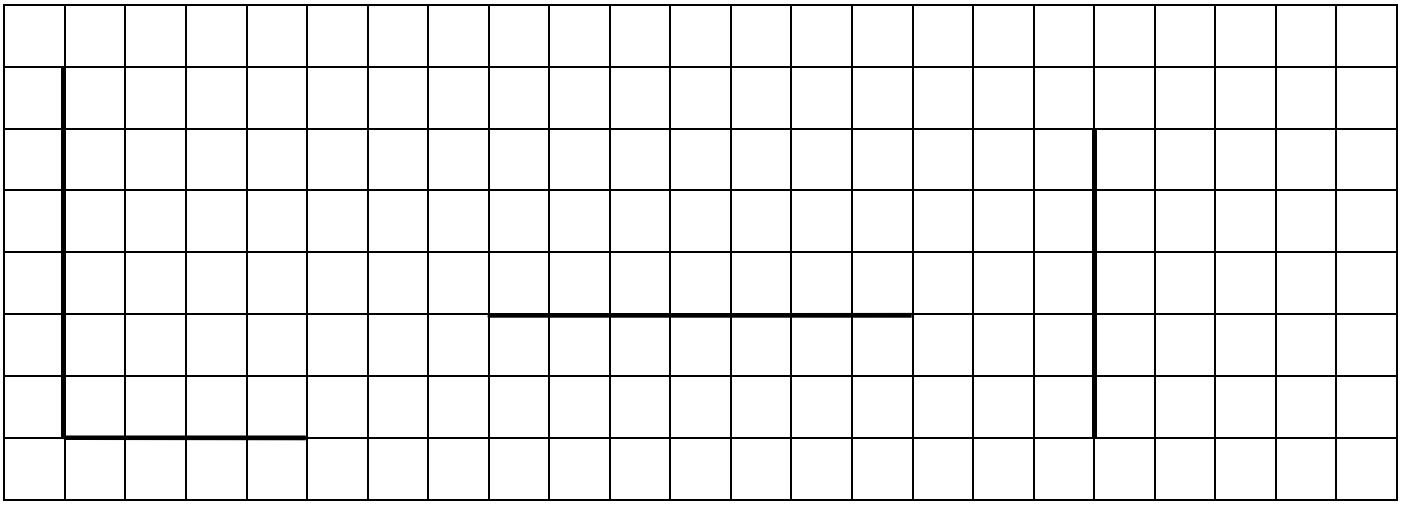

Finis de tracer les trois triangles rectangles.

4-

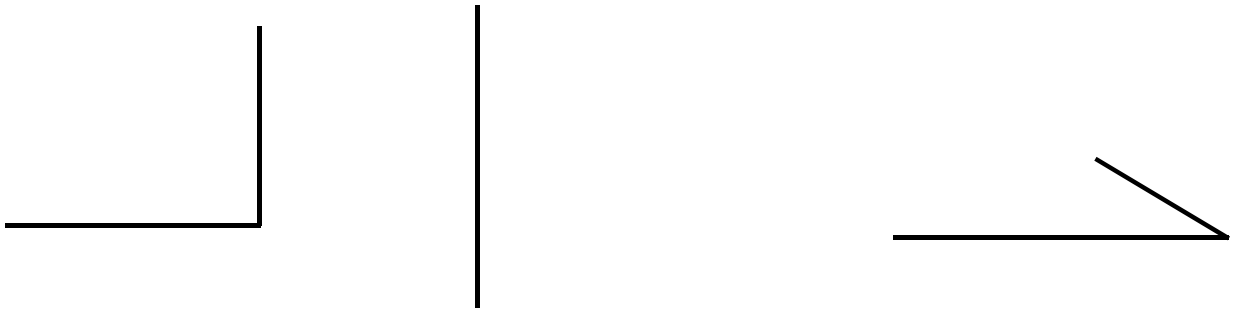

Finis de tracer les trois triangles rectangles. **Utilise** l'équerre.